おなじかずを　みつけよう

（　　）

おなじかずになるカードを　せんでつなぎましょう

7＋3	・	・	11－8
12－4	・	・	17－7
4－1	・	・	0
5	・	・	7＋7
8＋7	・	・	2＋6
12－5	・	・	7
4＋9	・	・	14－9
14	・	・	1＋5
1－1	・	・	16－3
1＋2＋3	・	・	15

100マスけいさん(1)

なまえ(　　)

＋	6	2	5	0	9	4	1	7	3	8
2										
6										
0										
7										
4										
8										
1										
9										
5										
3										

100マスけいさん(2)

なまえ(　　)

+	2	9	1	8	5	3	0	7	4	6
8										
0										
6										
2										
5										
1										
9										
4										
7										
3										

100マスけいさん(3)

なまえ(　　)

−	17	13	11	18	16	12	19	14	10	15
8										
0										
6										
2										
5										
1										
9										
4										
7										
3										

100マスけいさん(4)

なまえ(　　)

−	15	10	16	14	17	11	18	12	19	13
9										
5										
2										
8										
1										
4										
6										
0										
3										
7										

けいさん　めいろ

1ねん（　　）

おなじこたえになるけいさんを、たてかよこにつないで　ゴールまでいきましょう。

スタート↓

1＋6	6＋2	1＋4	9－1
3＋4	9－2	12－5	7＋2
4＋4	5＋3	5＋2	8－1
8－3	16－8	15－9	15－8
6＋5	13－6	0＋7	10－3
4＋3	2＋5	3＋3	2＋9
11－4	4＋5	8－2	13－7
7－0	6＋1	14－7	7＋0

↑ゴール

なんばんめ？

1年　（　　）

ひとつだけ　ちがうものが　あります。それは　なんばんめ　でしょうか。

① ひだり 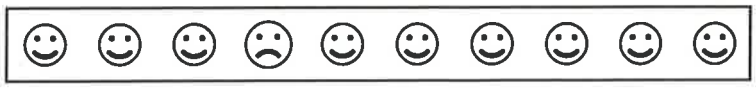 みぎ

ちがうものは　ひだりから（　　）ばんめで、　みぎから（　　）ばんめです

② ひだり 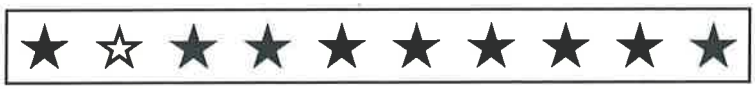 みぎ

ちがうものは　ひだりから（　　）ばんめで、　みぎから（　　）ばんめです

③ ひだり 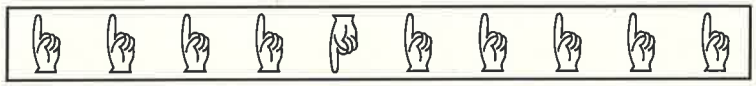 みぎ

ちがうものは　ひだりから（　　）ばんめで、　みぎから（　　）ばんめです

④ ひだり 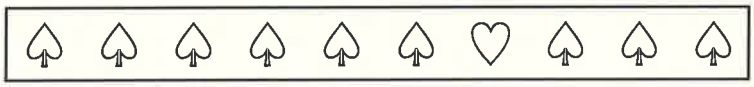 みぎ

ちがうものは　ひだりから（　　）ばんめで、　みぎから（　　）ばんめです

⑤ ひだり 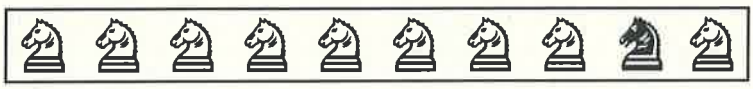 みぎ

ちがうものは　ひだりから（　　）ばんめで、　みぎから（　　）ばんめです

⑥

うえ

ひだり 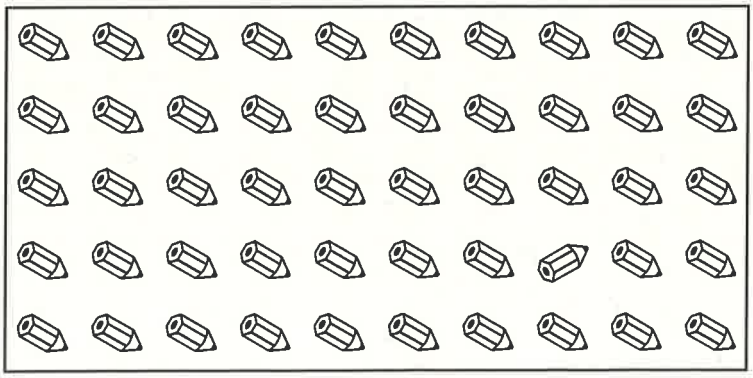 みぎ

した

ちがうものは　ひだりから（　　）ばんめで、　うえから（　　）ばんめです

なんばんめ？ 2

1ねん(　　)

①8にんのこどもが 1れつに ならんでいます。
かずおさんは 前から3ばんめに います。 かずおさんのうしろになんにん ならんでいますか。 ○を8こかいて かんがえてみましょう。

まえ ○ ○ ○ ○ ○ ○ ○ ○

こたえ(　　)にん

②こどもが 1れつにならんでいます。
みさきさんは まえから かぞえると 4ばんめです。 うしろからかぞえると 6ばんめです。 こどもは ぜんぶでなんにん ならんでいますか。 ○を かいて かんがえてみましょう。

まえ ● うしろ
みさきさん

こたえ(　　)にん

③7にんの こどもが ならんでいます。
しょうたくんは ちょうど まんなかに います。 しょうたくんは まえからかぞえると なんばんめでしょうか。 ○を 7こかいて かんがえてみましょう。

まえ ○ ○ ○ ○ ○ ○ ○

こたえ(　　)ばんめ

どちらがながい

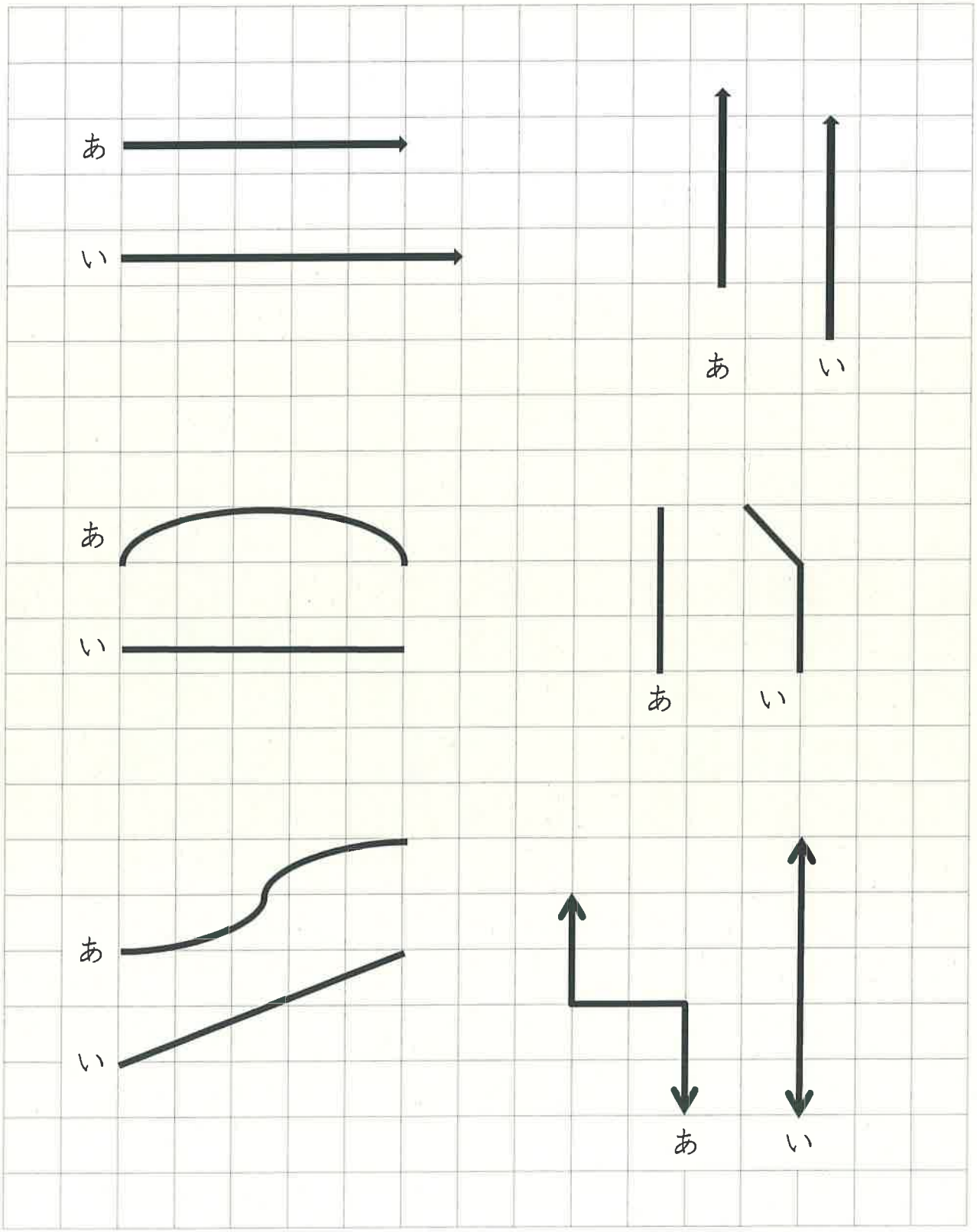

1ねん　なまえ（　　）

ながいほうに〇をつけましょう。

どちらがながい(2)

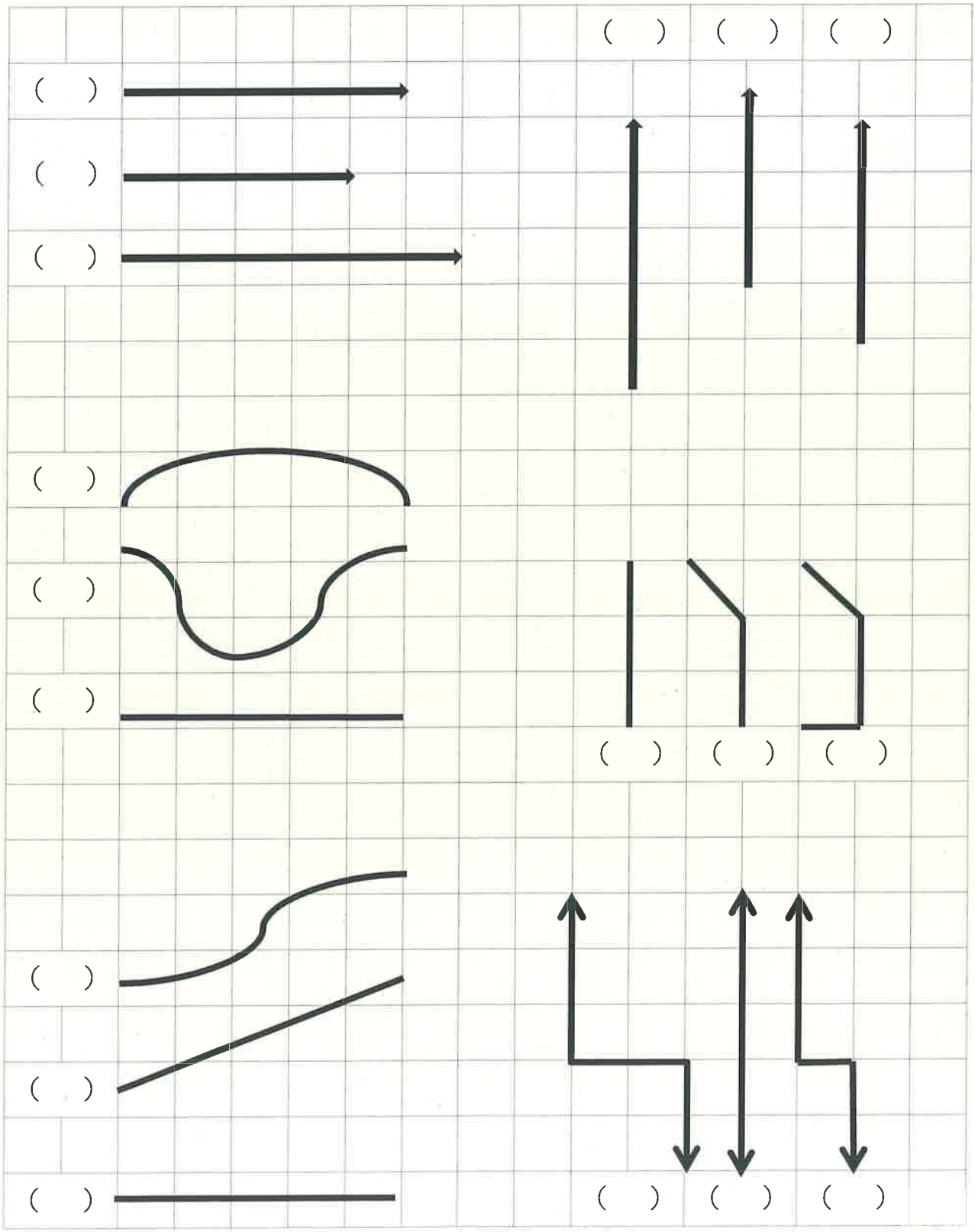

1ねん　なまえ(　　)

ながい　じゅんに　ばんごうを　つけましょう。

どちらがひろい

1ねん　なまえ（　　）

ひろいほうに〇をつけましょう。

①

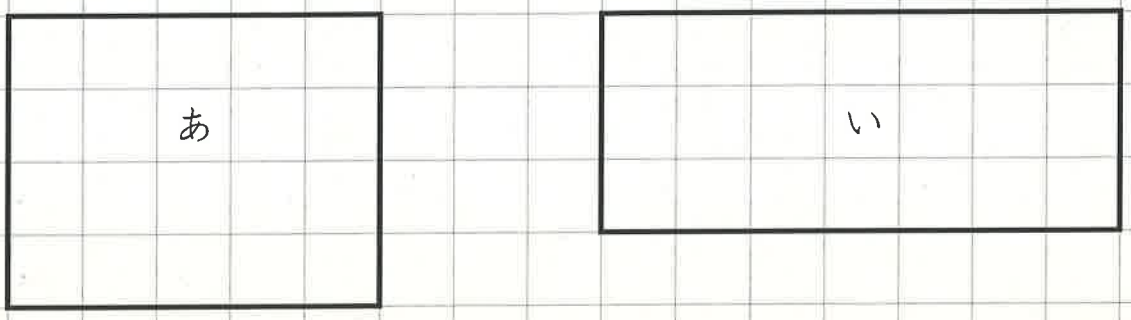

②

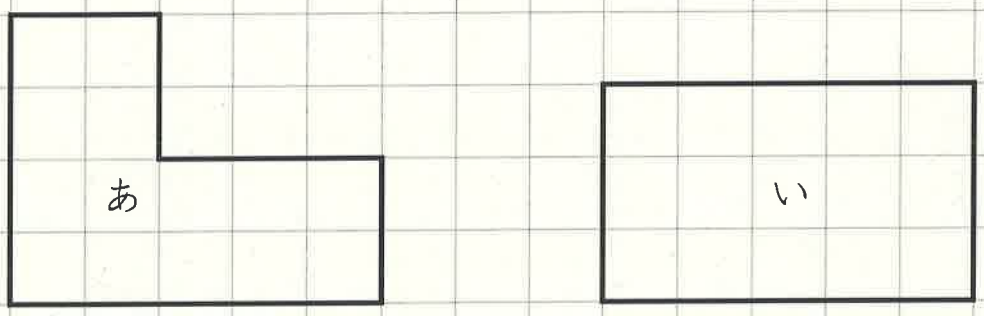

③

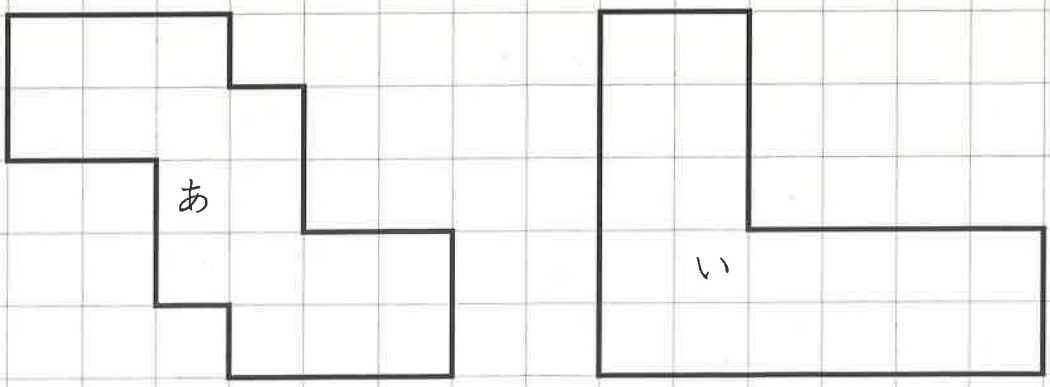

どちらが　おおい？

1ねん　なまえ(　　)

おおいほうに○をつけましょう。

(　　)　　(　　)

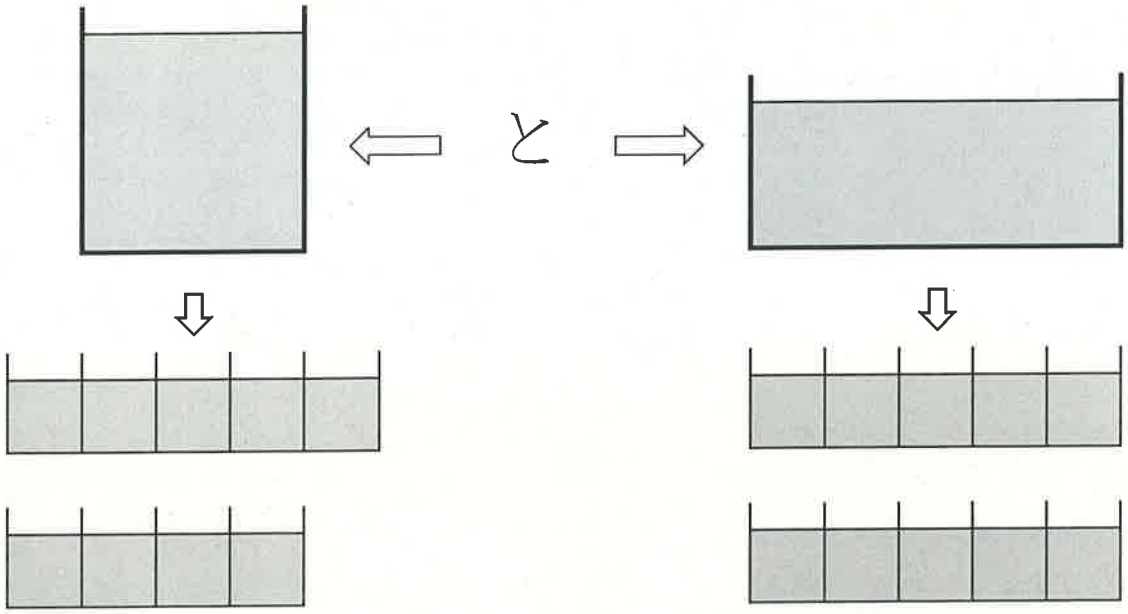

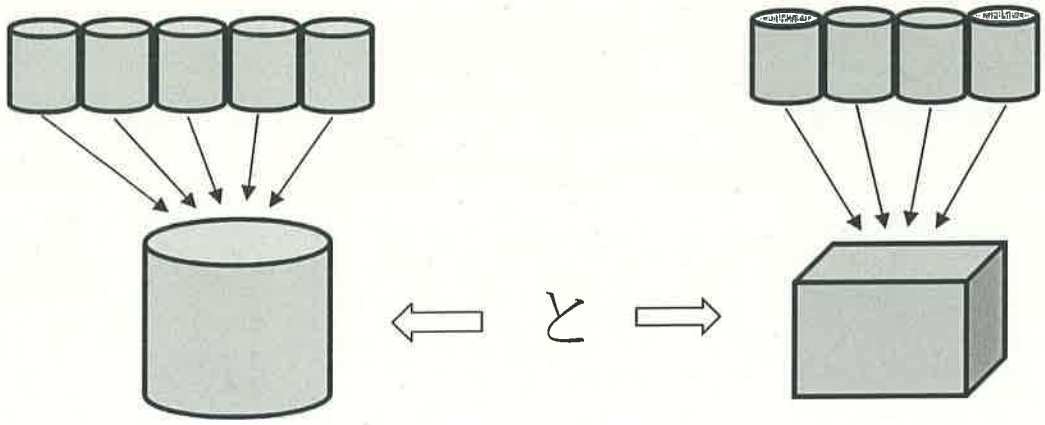

(　　)　　(　　)

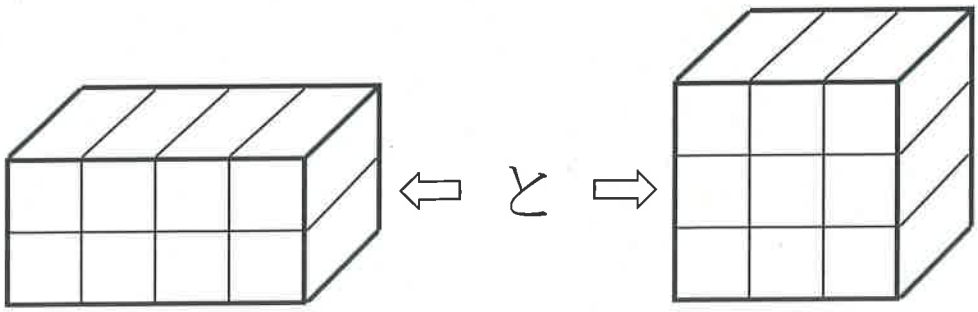

(　　)　　(　　)

かたちの　なかまあつめ

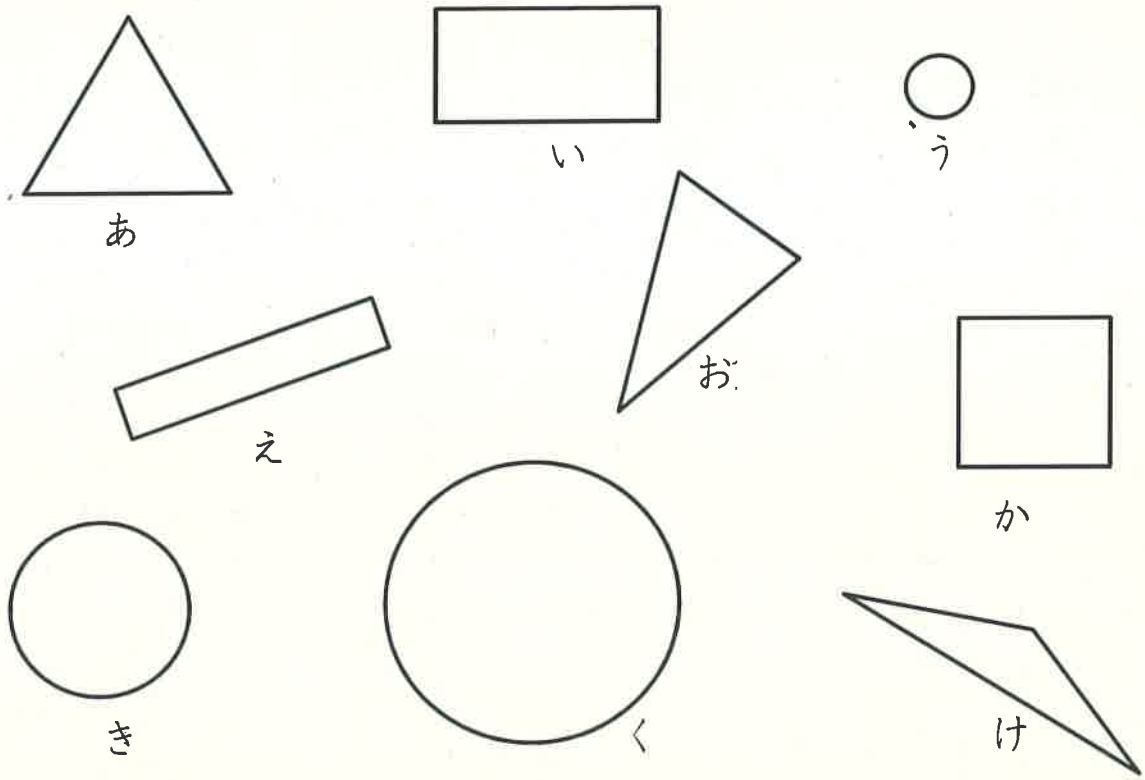

（　　）

おなじ　なかまの　かたちは　どれですか

さんかくの　なかまは（　　）と（　　）と（　　）です。

しかくの　なかまは（　　）と（　　）と（　　）です。

まるの　なかまは（　　）と（　　）と（　　）です。

まると　さんかくと　しかくを　つかって　すきなえを　かきましょう。

なんじなんぷん

1ねん(　　)

とけいをよみましょう。

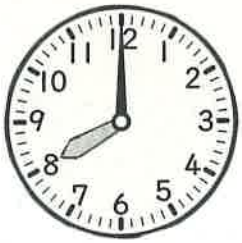

(　　じ)

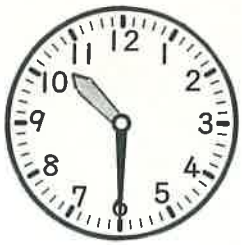

(　　じ　　ぷん)

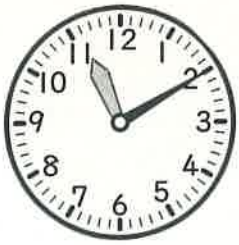

(　　じ　　ぷん)

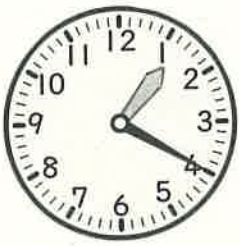

(　　じ　　ぷん)

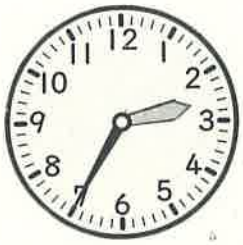

(　　じ　　ふん)

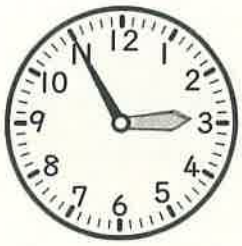

(　　じ　　ふん)

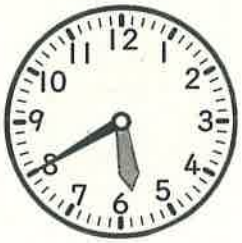

(　　じ　　ぷん)

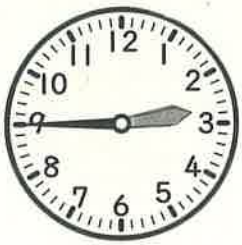

(　　じ　　ふん)

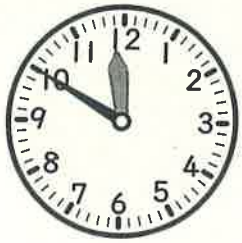

(　　じ　　ぷん)

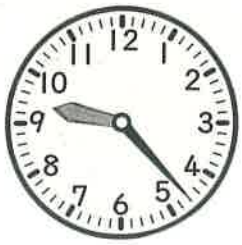

(　　じ　　ぷん)

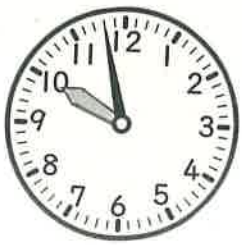

(　　じ　　ふん)

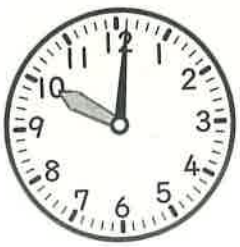

(　　じ　　ぷん)

たしざんかな？　ひきざんかな？（1年）

名前（　　）

まことさんがりんごを5こかってかえったら、おかあさんもりんごを7こかってきていました。りんごはぜんぶでいくつになったでしょうか。

（しき）

こたえ＿＿＿＿＿＿＿＿＿＿

1ねん1くみの子が9人こうえんであそんでいましたが、と中で4人かえりました。あとなん人のこっていますか。

（しき）

こたえ＿＿＿＿＿＿＿＿＿＿

ひでおくんはこくごの本を8ページよみました。みゆきさんはこくごの本を6ページよみました。どちらがなんページおおくよみましたか。

（しき）

こたえ＿＿＿＿＿＿＿＿＿＿

ゆうこさんはきんぎょすくいで7ひきすくいました。あとなんびきすくうと10ぴきになりますか。

（しき）

こたえ＿＿＿＿＿＿＿＿＿＿

たしざんかな？　ひきざんかな？　２（1年）

名まえ（　　）

子どもが13人います。一人に一つずつみかんをあげたいのですが、みかんは7こしかありません。あといくつあればみんなにくばれるでしょうか。

（しき）

こたえ＿＿＿＿＿＿＿＿＿＿＿＿

男の子が6人と女の子が5人こうえんであそんでいました。そこにおとなの人が3人やってきました。こうえんにはみんなでなん人いますか。

（しき）

こたえ＿＿＿＿＿＿＿＿＿＿＿＿

たかしくんは15ページのえ本をよんでいます。きのうは7ページよみました。きょうは4ページよみました。あとなんページでよみおわりますか。

（しき）

こたえ＿＿＿＿＿＿＿＿＿＿＿＿

ゆき子さんは7さいです。おにいちゃんはゆき子さんより4さい上です。　おにいちゃんはなんさいですか。

（しき）

こたえ＿＿＿＿＿＿＿＿＿＿＿＿